Phép cộng đến 5(hình ảnh)

Tên: _____ Ngày tháng: _____ Điểm: _____

2	+	1	=	
3	+	1	=	
3	+	2	=	
1	+	3	=	
3	+	1	=	
1	+	4	=	
2	+	3	=	
1	+	2	=	
3	+	2	=	
3	+	1	=	

Phép cộng đến 5(hình ảnh)

Tên: _____ Ngày tháng: _____ Điểm: _____

2	+	1	=	3
3	+	1	=	4
3	+	2	=	5
1	+	3	=	4
3	+	1	=	4
1	+	4	=	5
2	+	3	=	5
1	+	2	=	3
3	+	2	=	5
3	+	1	=	4