Phép cộng đến 5(hình ảnh)

Tên: _____ Ngày tháng: _____ Điểm: _____

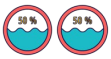 2	+	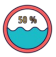 1	=	
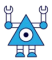 1	+	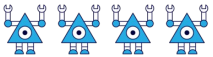 4	=	
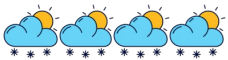 4	+	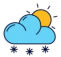 1	=	
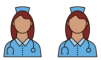 2	+	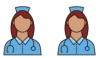 2	=	
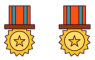 2	+	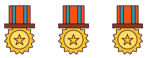 3	=	
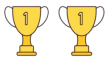 2	+	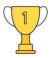 1	=	
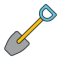 1	+	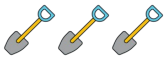 3	=	
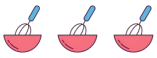 3	+	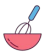 1	=	
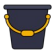 1	+	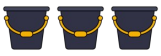 3	=	
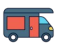 1	+	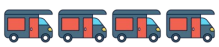 4	=	

Phép cộng đến 5(hình ảnh)

Tên: _____ Ngày tháng: _____ Điểm: _____

2	+	1	=	3
1	+	4	=	5
4	+	1	=	5
2	+	2	=	4
2	+	3	=	5
2	+	1	=	3
1	+	3	=	4
3	+	1	=	4
1	+	3	=	4
1	+	4	=	5