Phép cộng đến 10(hình ảnh)

Tên: _____ Ngày tháng: _____ Điểm: _____

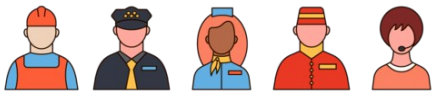

6	+	4	=	
4	+	1	=	
1	+	4	=	
8	+	2	=	
7	+	3	=	
1	+	8	=	
2	+	1	=	
6	+	3	=	
3	+	3	=	
3	+	5	=	

Phép cộng đến 10(hình ảnh)

Tên: _____ Ngày tháng: _____ Điểm: _____

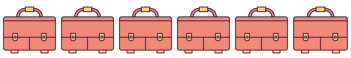 6	+	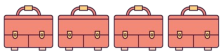 4	=	10
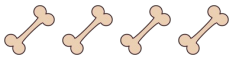 4	+	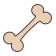 1	=	5
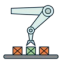 1	+	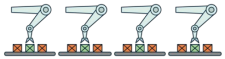 4	=	5
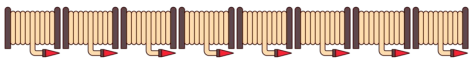 8	+	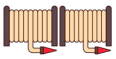 2	=	10
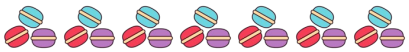 7	+	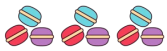 3	=	10
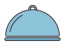 1	+	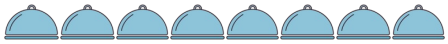 8	=	9
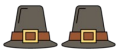 2	+	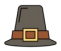 1	=	3
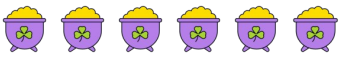 6	+	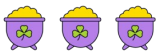 3	=	9
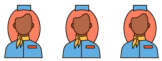 3	+	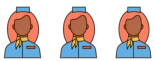 3	=	6
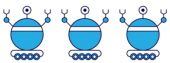 3	+	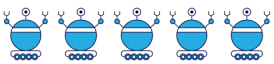 5	=	8