Phép cộng đến 10(hình ảnh)

Tên: _____ Ngày tháng: _____ Điểm: _____

1	+	9	=	
6	+	1	=	
3	+	4	=	
1	+	4	=	
5	+	1	=	
5	+	5	=	
6	+	2	=	
4	+	3	=	
6	+	4	=	
3	+	1	=	

Phép cộng đến 10(hình ảnh)

Tên: _____ Ngày tháng: _____ Điểm: _____

1	+	9	=	10
6	+	1	=	7
3	+	4	=	7
1	+	4	=	5
5	+	1	=	6
5	+	5	=	10
6	+	2	=	8
4	+	3	=	7
6	+	4	=	10
3	+	1	=	4