Contando os números de 1 a 10

Nome: _____ Encontro: Data: _____ Pontuação: _____

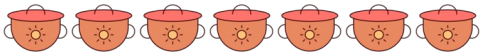	=	
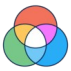	=	
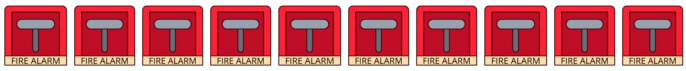	=	
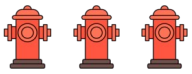	=	
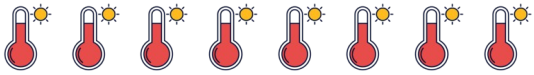	=	
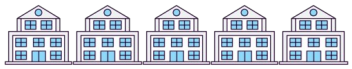	=	
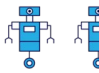	=	
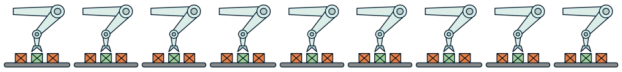	=	
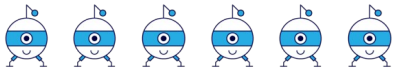	=	
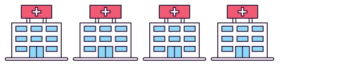	=	
	=	

Contando os números de 1 a 10

Nome: _____ Encontro: Data: _____ Pontuação: _____

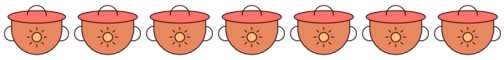	=	7
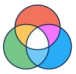	=	1
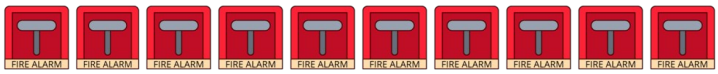	=	10
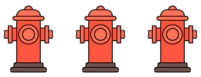	=	3
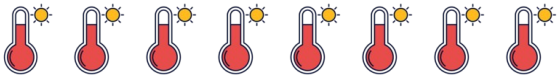	=	8
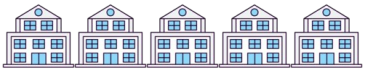	=	5
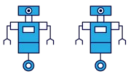	=	2
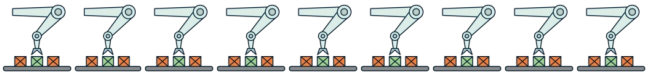	=	9
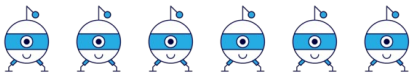	=	6
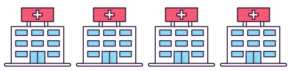	=	4