10までの足し算(絵)

名前: _____ 日にち: _____ スコア: _____

2	+	4	=	
4	+	3	=	
2	+	3	=	
3	+	1	=	
3	+	2	=	
3	+	6	=	
7	+	1	=	
1	+	5	=	
5	+	1	=	
1	+	1	=	

10までの足し算(絵)

名前: _____ 日にち: _____ スコア: _____

2	+	4	=	6
4	+	3	=	7
2	+	3	=	5
3	+	1	=	4
3	+	2	=	5
3	+	6	=	9
7	+	1	=	8
1	+	5	=	6
5	+	1	=	6
1	+	1	=	2