Lisäys enintään 10(kuvia)

Nimi: _____ Päivämäärä: _____ Pisteet: _____

3	+	7	=	
1	+	6	=	
6	+	3	=	
1	+	7	=	
7	+	1	=	
2	+	3	=	
2	+	7	=	
7	+	2	=	
1	+	9	=	
3	+	3	=	

Lisäys enintään 10(kuvia)

Nimi: _____ Päivämäärä: _____ Pisteet: _____

3	+	7	=	10
1	+	6	=	7
6	+	3	=	9
1	+	7	=	8
7	+	1	=	8
2	+	3	=	5
2	+	7	=	9
7	+	2	=	9
1	+	9	=	10
3	+	3	=	6