Suma hasta 10(fotos)

Nombre: _____ Fecha: _____ Puntuación: _____

4	+	4	=	
3	+	7	=	
3	+	3	=	
1	+	1	=	
5	+	5	=	
3	+	4	=	
2	+	3	=	
3	+	1	=	
2	+	2	=	
2	+	6	=	

Suma hasta 10(fotos)

Nombre: _____ Fecha: _____ Puntuación: _____

4	+	4	=	8
3	+	7	=	10
3	+	3	=	6
1	+	1	=	2
5	+	5	=	10
3	+	4	=	7
2	+	3	=	5
3	+	1	=	4
2	+	2	=	4
2	+	6	=	8